Les espaces productifs en Pays de la Loire

1.

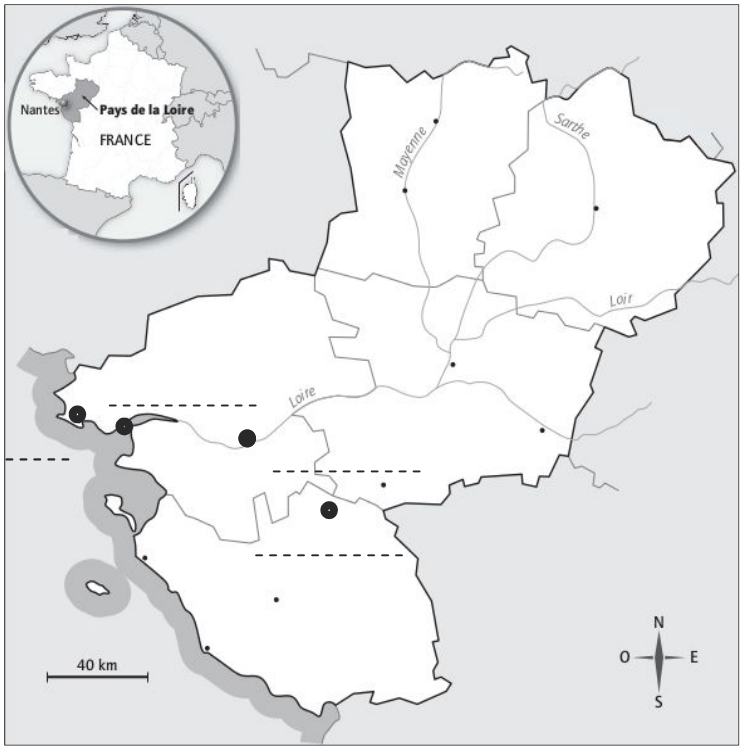

Complète la carte de la région Pays de la Loire et indique les espaces productifs étudiés.

2. *A l'aide de Google Hearth, complète le tableau suivant.*

Sites et paysages	De quelle production économique (richesse) s'agit-il ?	Quels aménagements visibles sont réalisés sur chaque site ?	Comment l'espace étudié est-il connecté au monde extérieur ?
1. 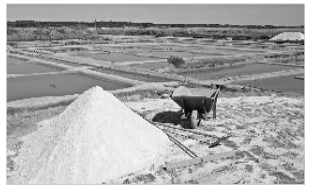			
2 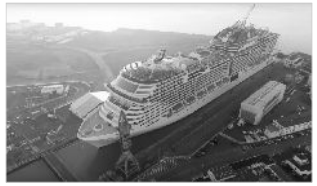			
3. 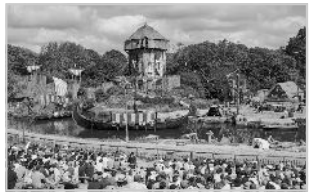			

Allons plus loin…
A l'aide de la vidéo, complète le tableau comparatif ci-dessous puis donne–lui un titre.

Titre :

Site étudié *Précise sous chaque photo le nom de chacun des trois sites.*	**Secteur d'activité** *Essaie de définir chacun des trois secteur d'activité.*	**Points communs** Essaie de trouver plusieurs caractéristiques communes aux trois sites.	**Place dans la mondialisation** Comment les trois sites participent aux échanges mondialisés ?
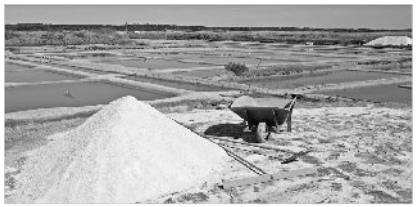 Nom :	Primaire		
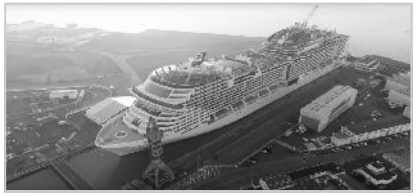 Nom :	Secondaire		
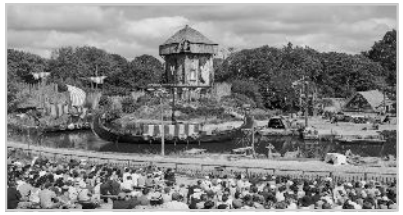 Nom :	Tertiaire		